Hasičské sudoku

Turistické a topografické značky 1

Dokresli turistickou a topografickou značku tak, aby se neopakovala v řádku ani ve sloupci.

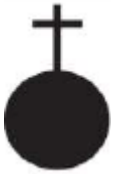		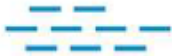	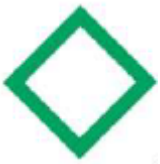		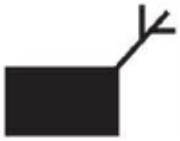
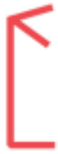	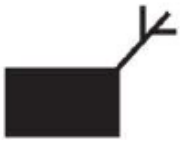		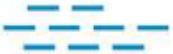	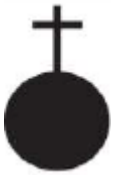	
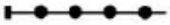		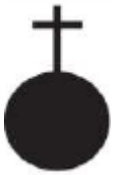		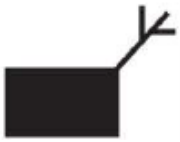	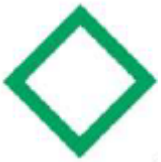
	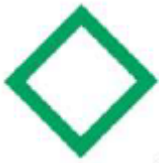	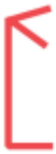	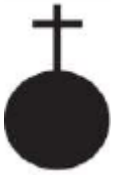		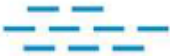
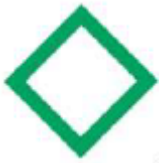		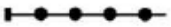	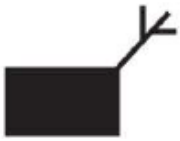		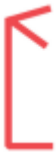
	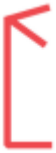	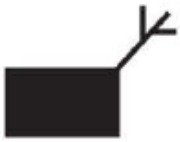		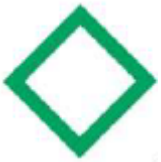	

Nápověda

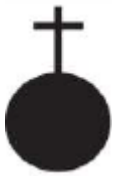	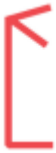	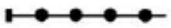	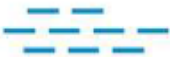	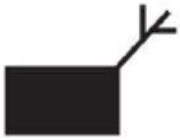	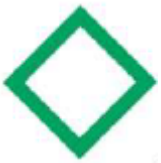

Hasičské sudoku - řešení

Turistické a topografické značky 1

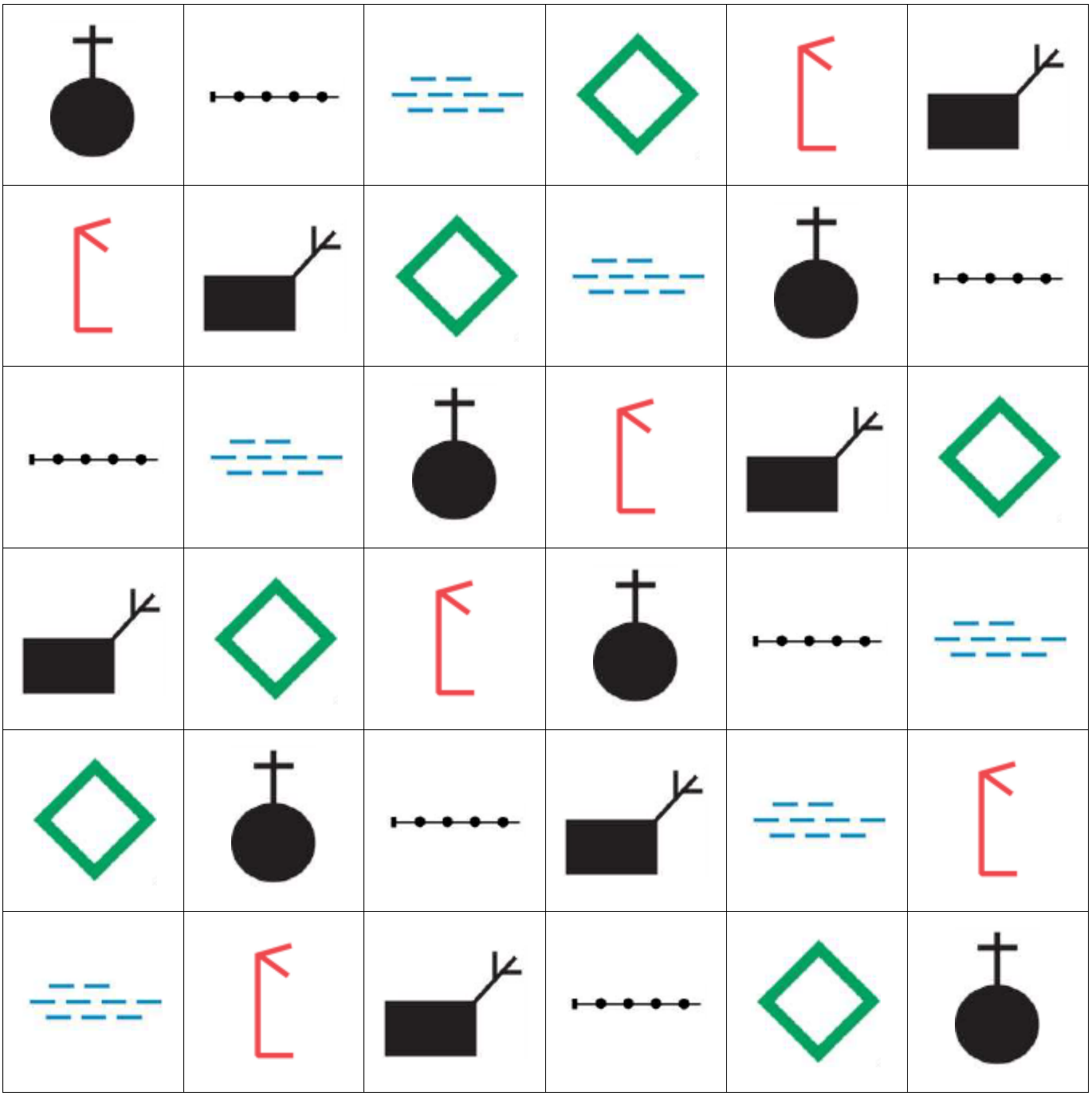

Dokresli turistickou a topografickou značku tak, aby se neopakovala v řádku ani ve sloupci.

Nápověda

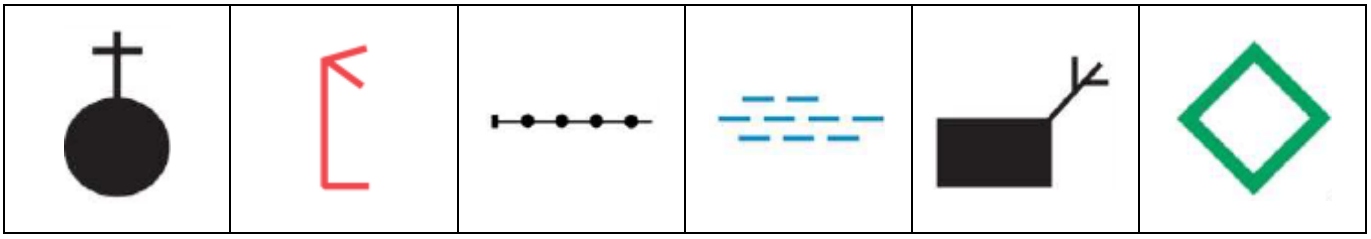

Hasičské sudoku

Turistické a topografické značky 2

Dokresli turistickou a topografickou značku tak, aby se neopakovala v řádku ani ve sloupci.

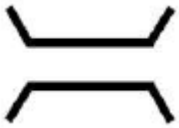		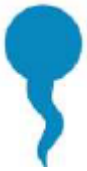	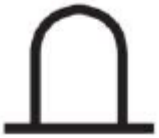		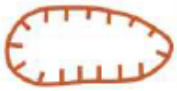
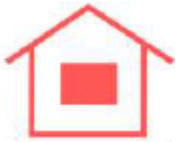	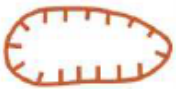		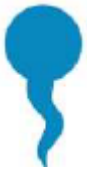	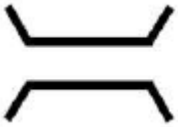	
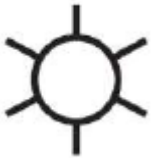		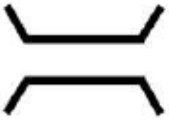		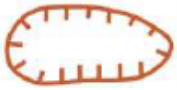	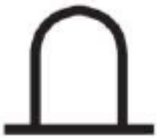
	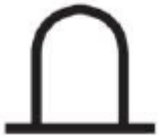	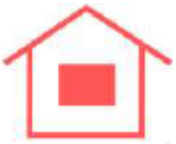	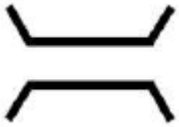		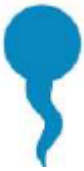
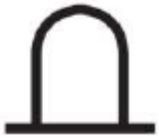		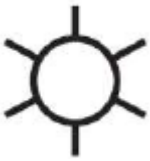	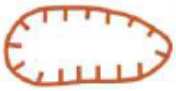		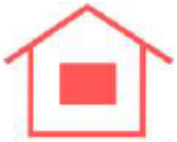
	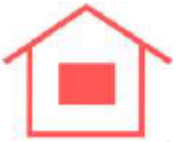	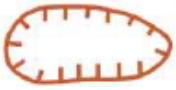		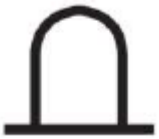	

Nápověda

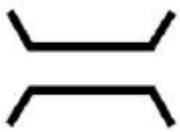	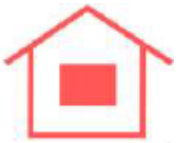	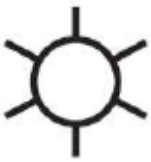	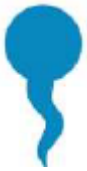	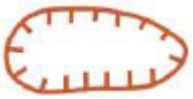	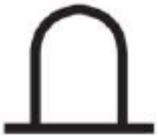

Hasičské sudoku - řešení

Turistické a topografické značky 2

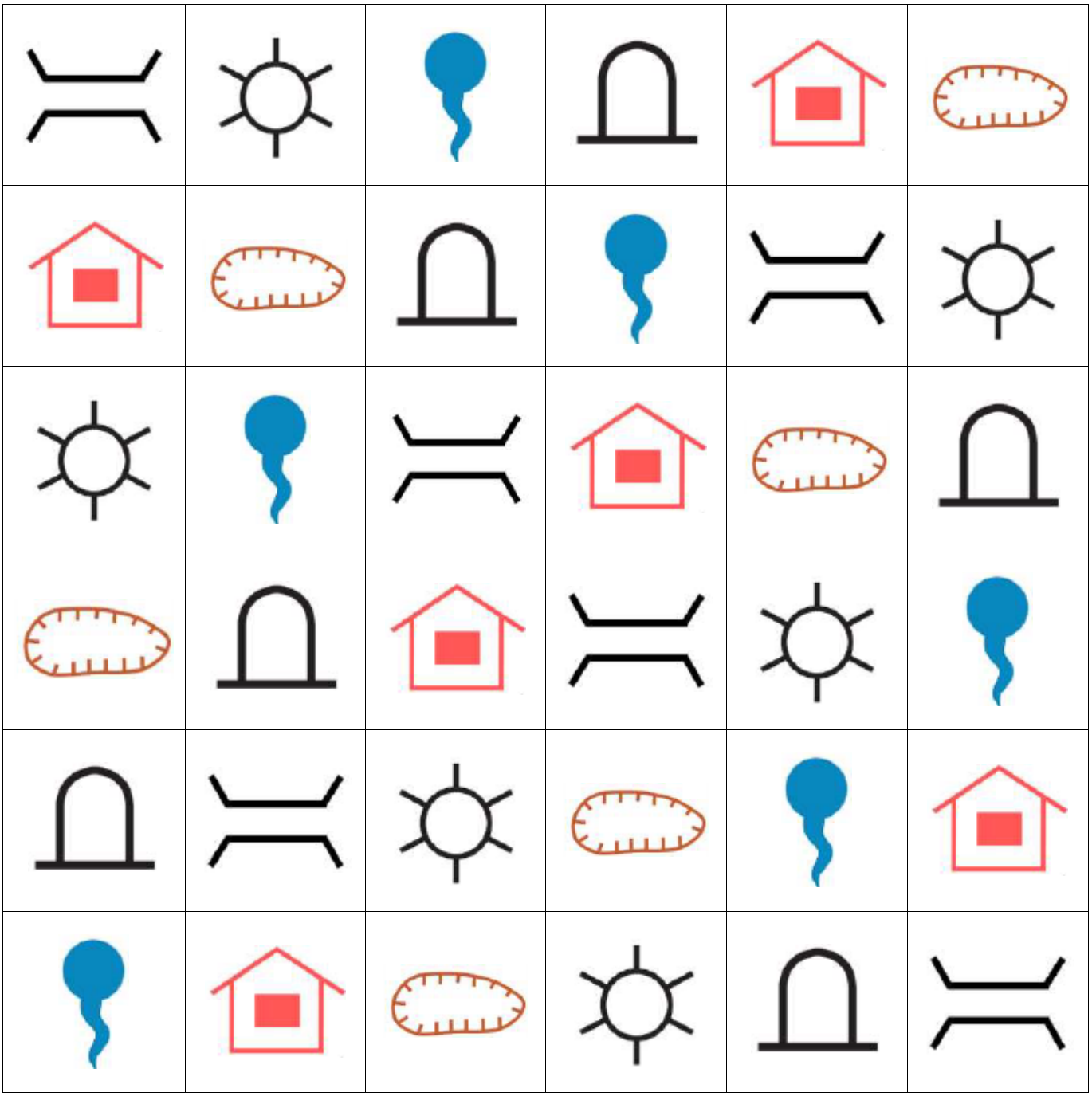

Dokresli turistickou a topografickou značku tak, aby se neopakovala v řádku ani ve sloupci.

Nápověda

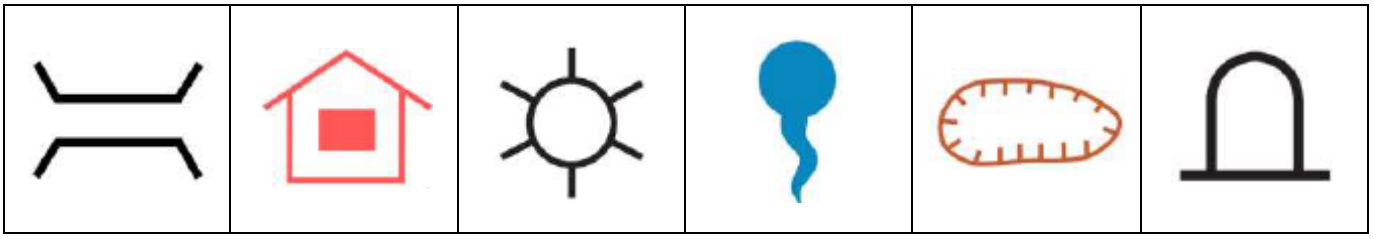

Hasičské sudoku

Turistické a topografické značky 3

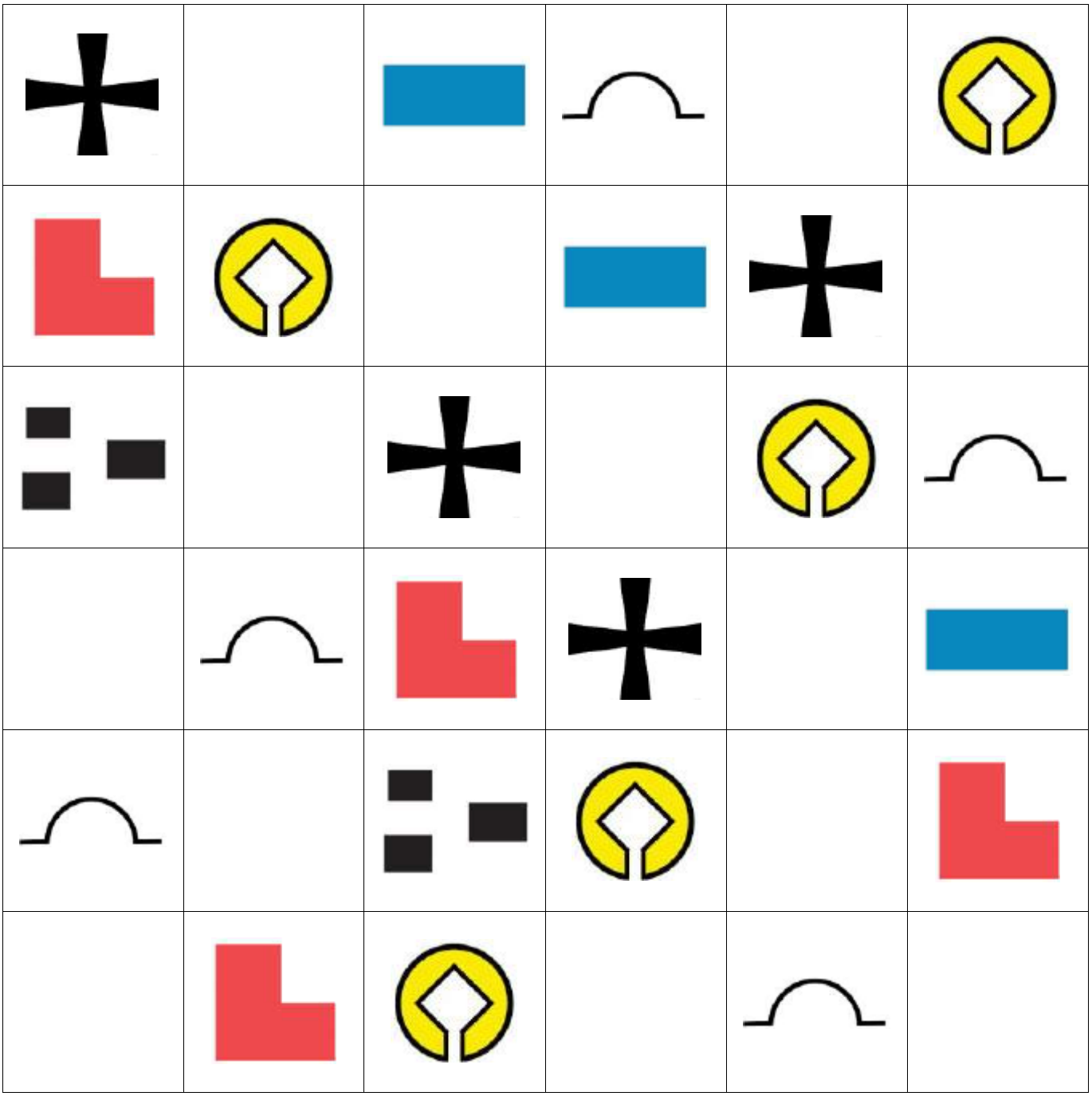

Dokresli turistickou a topografickou značku tak, aby se neopakovala v řádku ani ve sloupci.

Nápověda

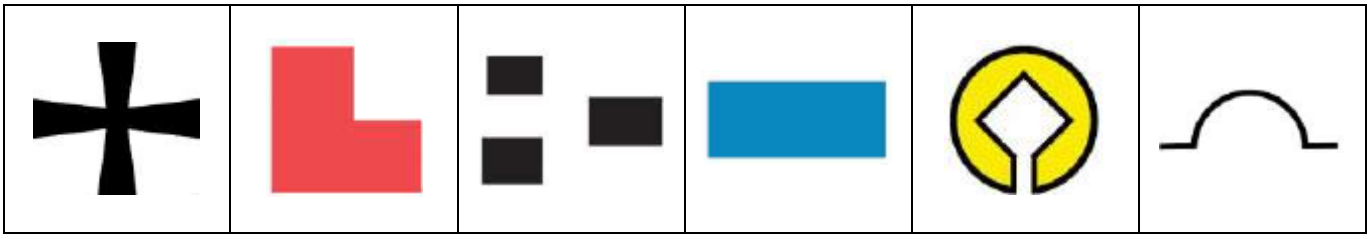

Hasičské sudoku - řešení

Turistické a topografické značky 3

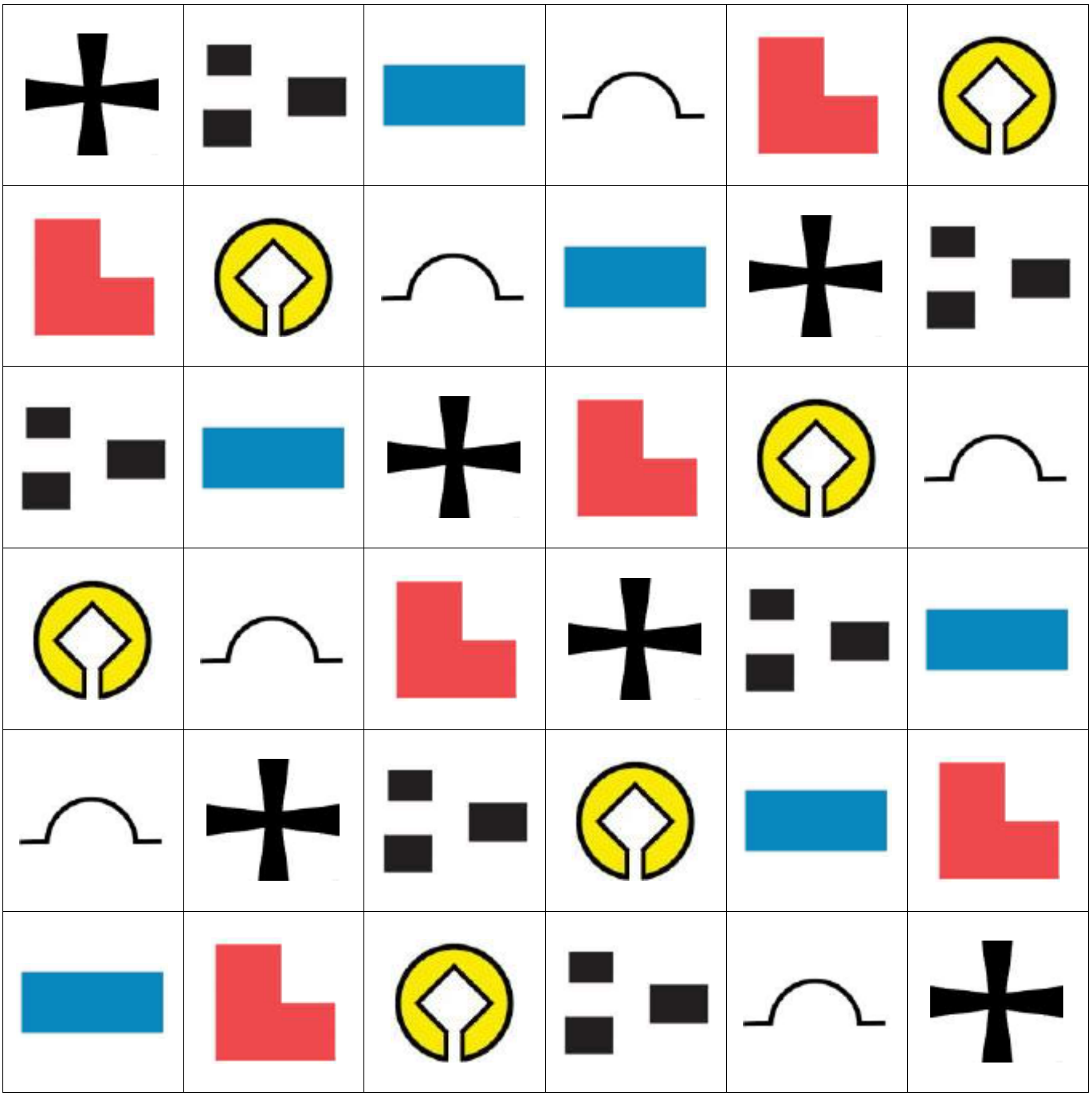

Dokresli turistickou a topografickou značku tak, aby se neopakovala v řádku ani ve sloupci.

Nápověda

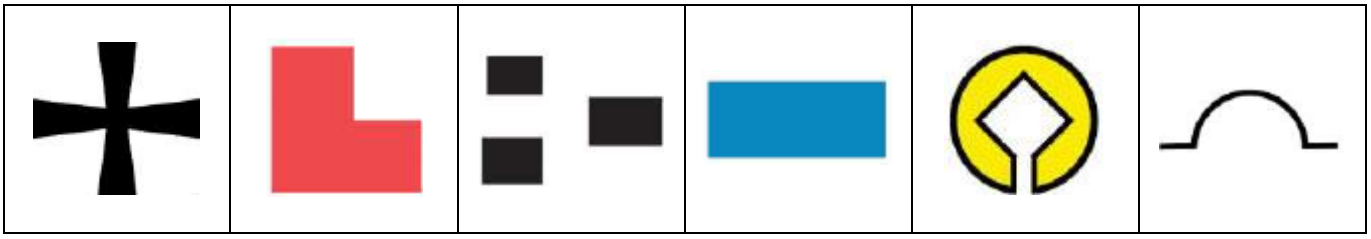