Co následuje?

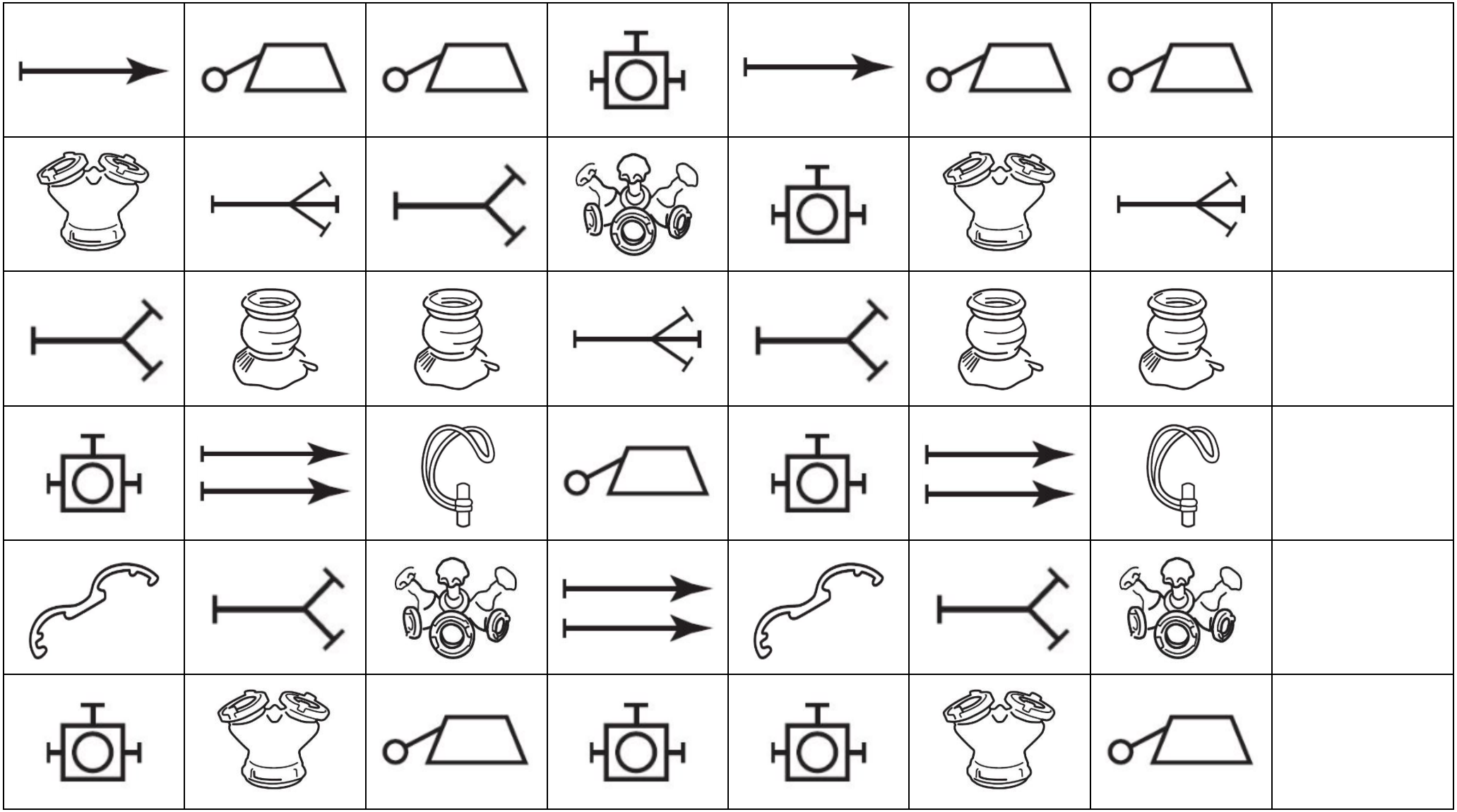

Dokresli technický prostředek PO, který bude následovat jako další v pořadí?

Co následuje? - řešení

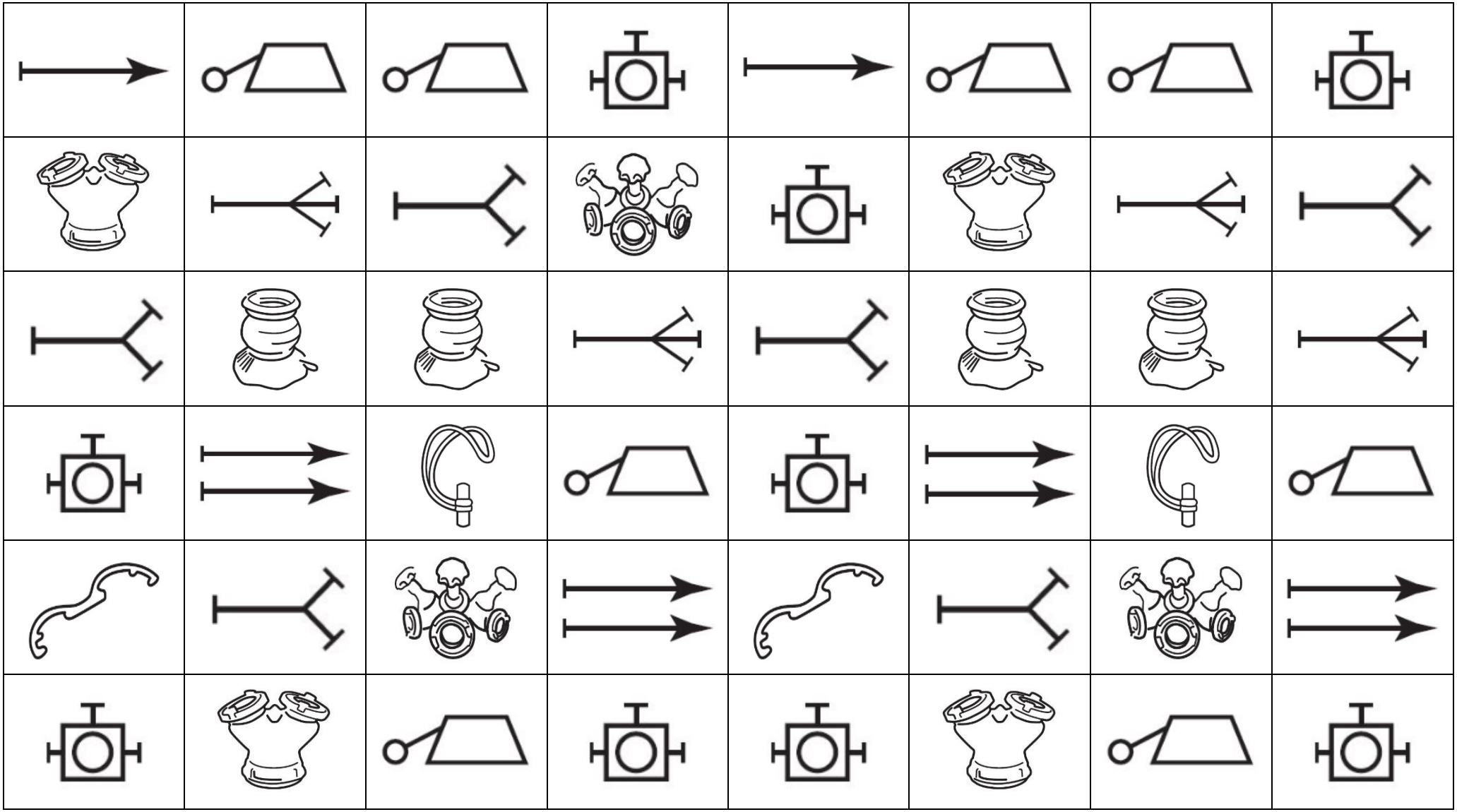

Dokresli technický prostředek PO, který bude následovat jako další v pořadí?